Daha az kurbağanın olduğu grubu daire içine alın.

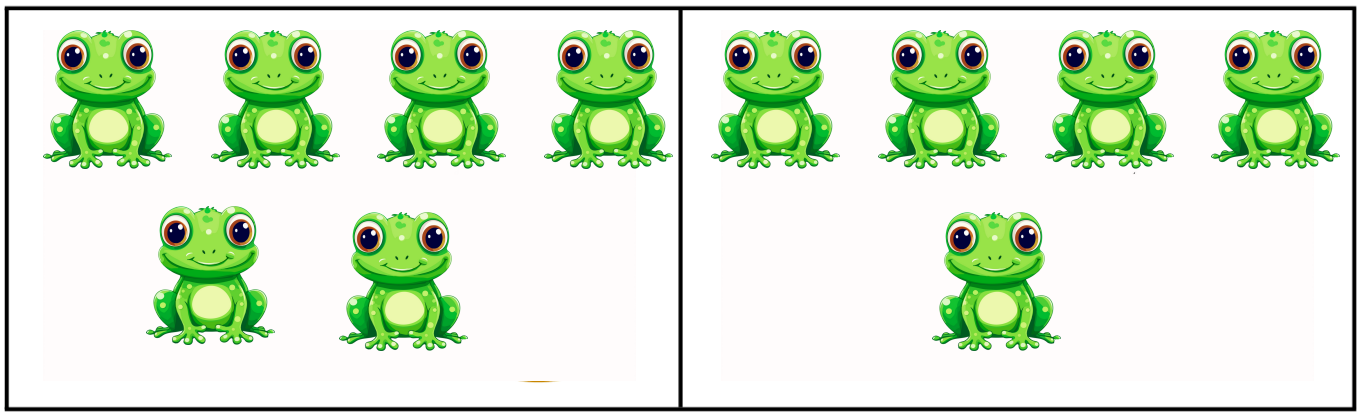

Daha fazla arının olduğu grubu daire içine alın.

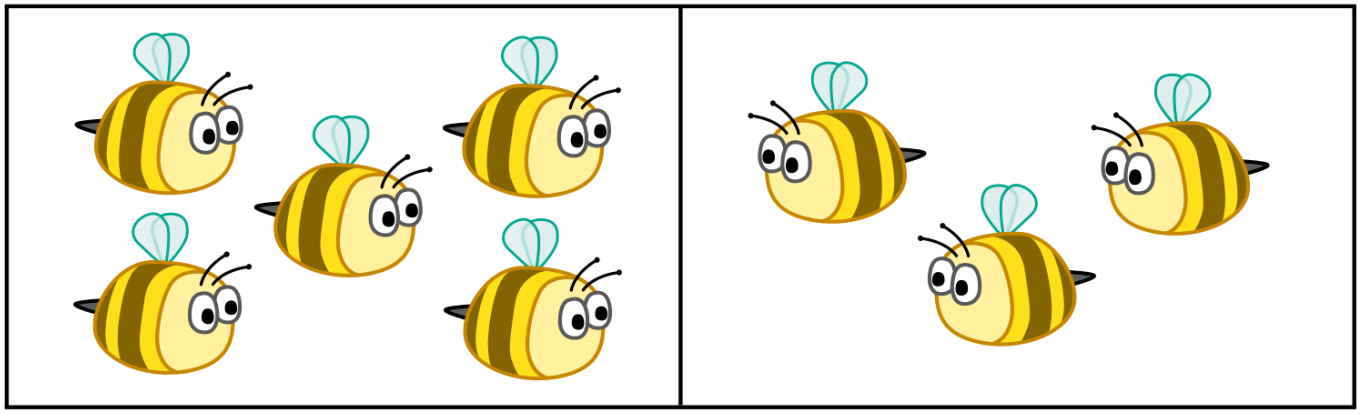

Daha az uğur böceğinin olduğu grubu daire içine alın.

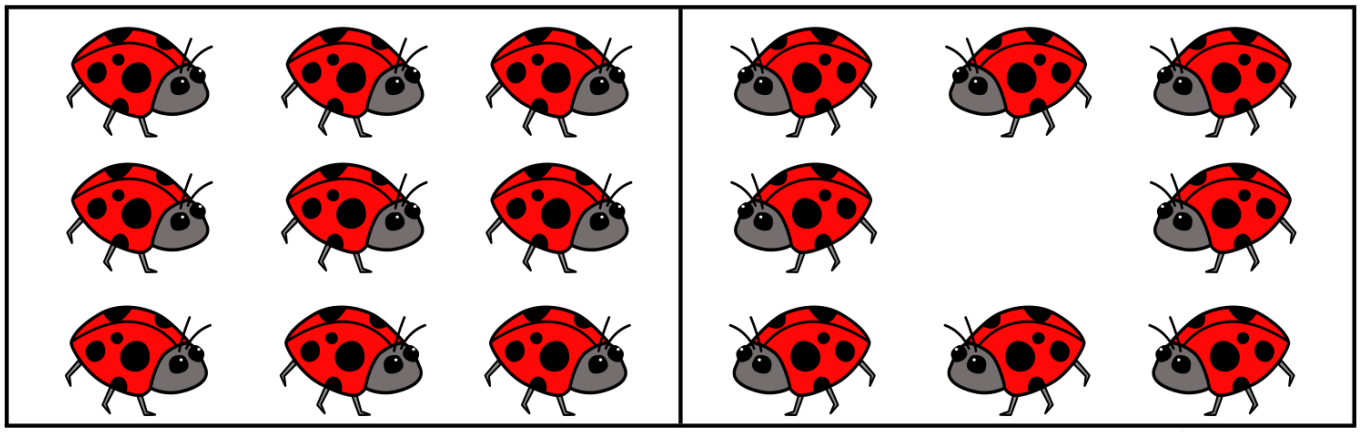

Daha fazla farenin olduğu grubu daire içine alın.

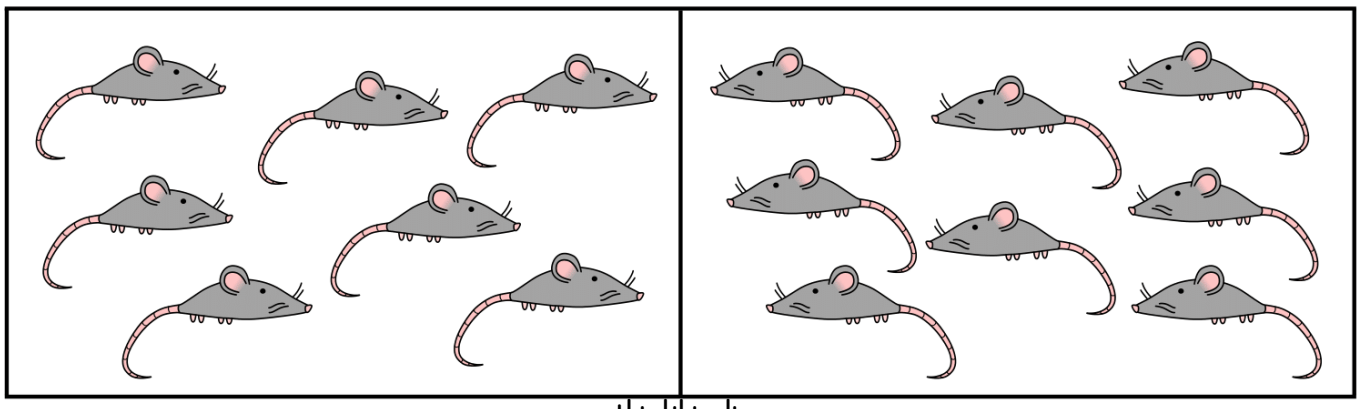

Aşağıda verilen gruplardan varlık sayısı az olan kutuyu işaretleyin.

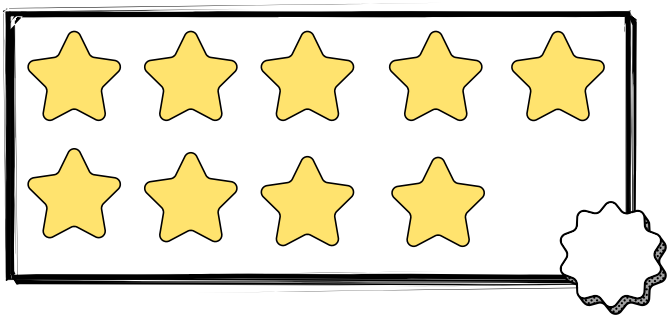

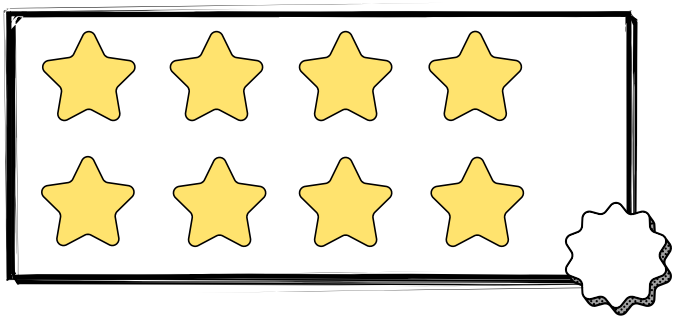

Aşağıda verilen gruplardan varlık sayısı çok olan kutuyu işaretleyin.

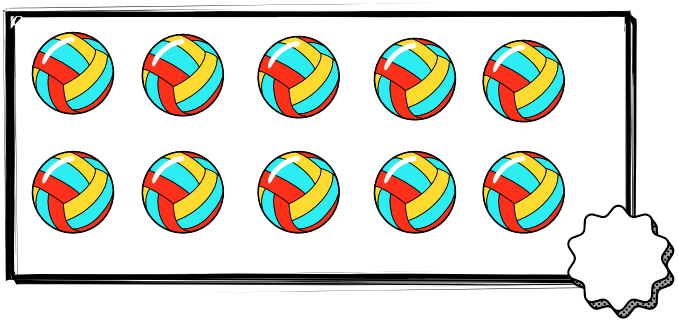

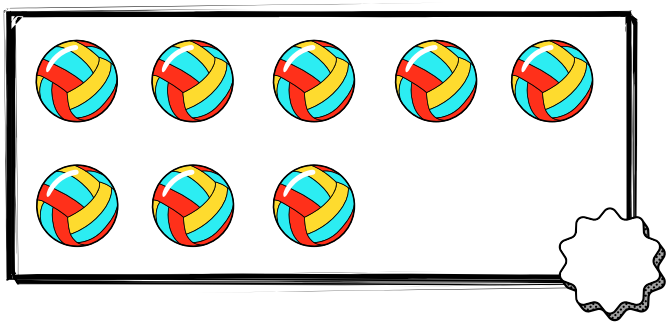

Aşağıda verilen gruplardan varlık sayısı 10'dan çok olan kutuyu işaretleyin.

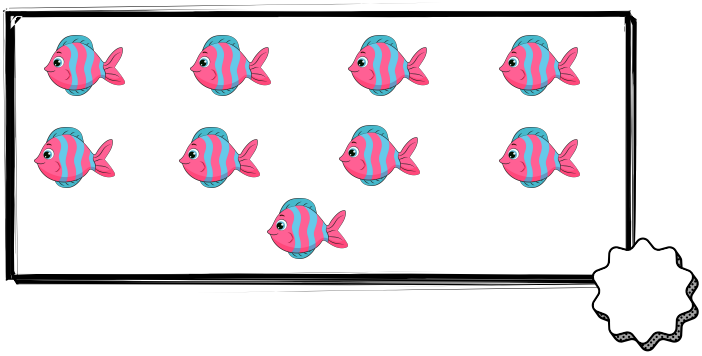

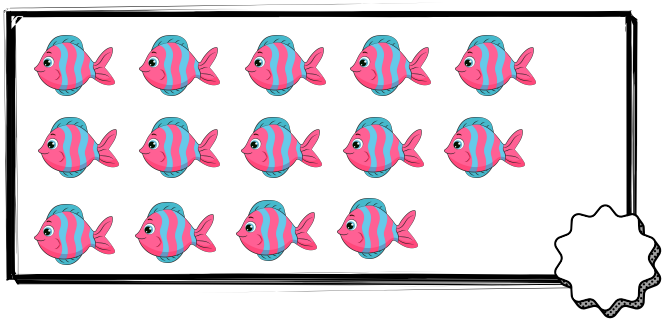

Aşağıda verilen gruplardan varlık sayısı 10'dan az olan kutuyu işaretleyin.

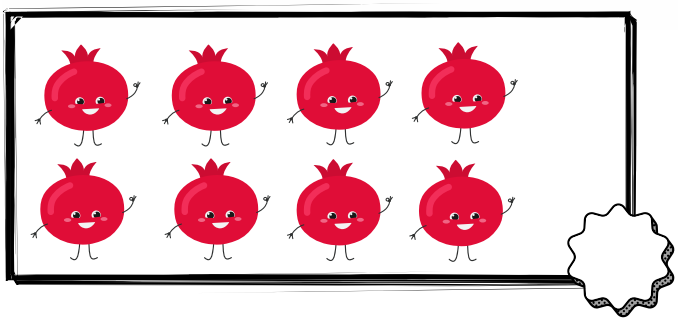

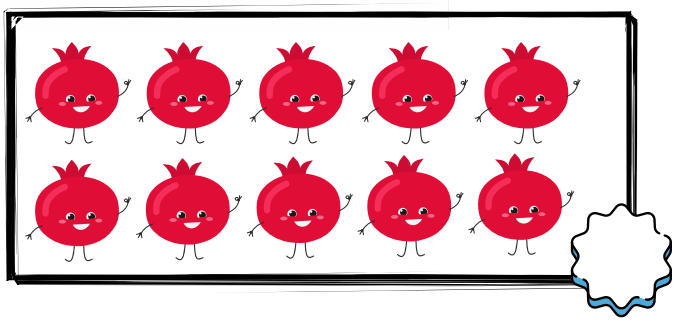