Adı Soyadı :

Tarih:

2.Sınıf **SAYILAR VE NİCELİKLER (1)** Matematik

1-20 Sayılar

a.

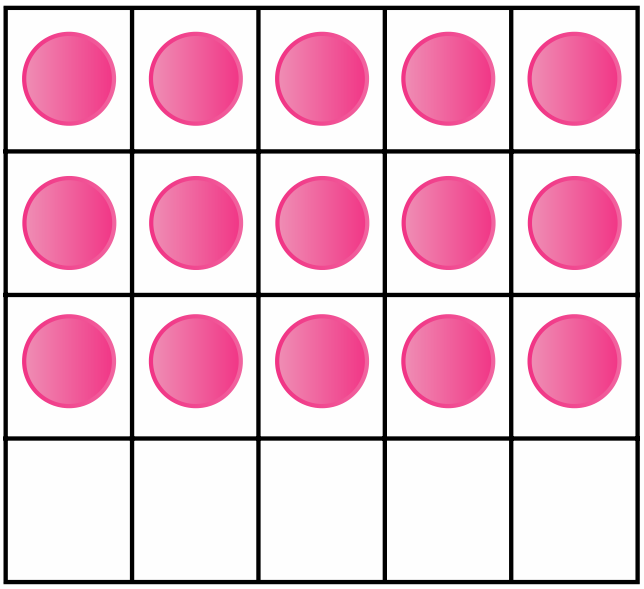

20'ye ulaşmak için kaç pul daha gerekir?

b.

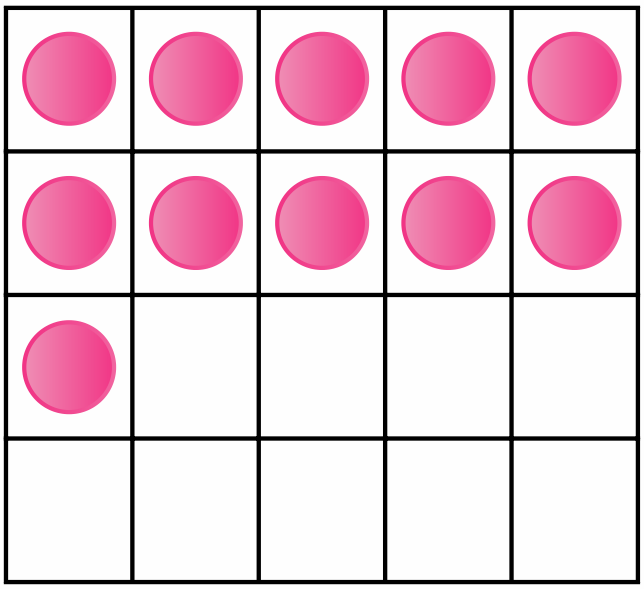

20'ye ulaşmak için kaç pul daha gerekir?

c.

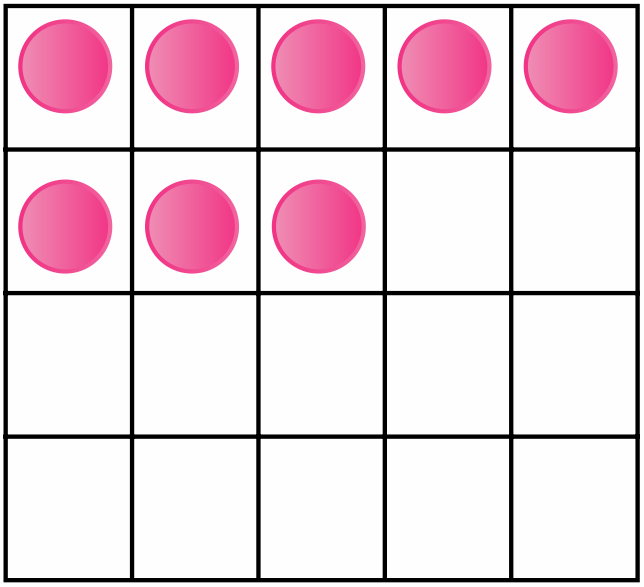

20'ye ulaşmak için kaç pul daha gerekir?

d.

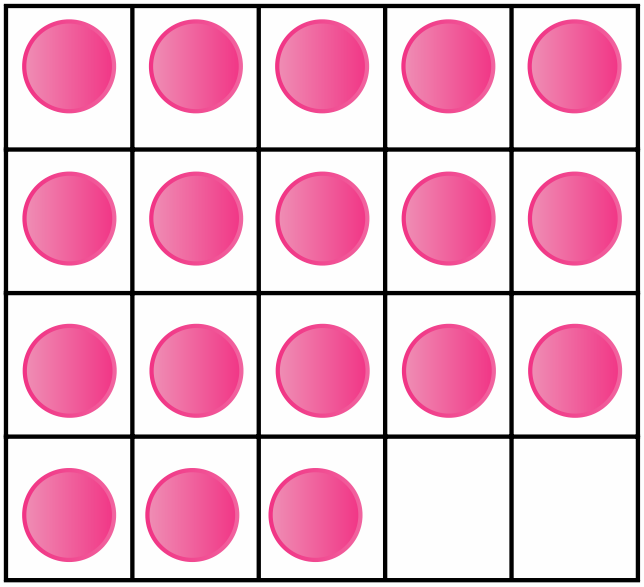

20'ye ulaşmak için kaç pul daha gerekir?

Adı Soyadı :

Tarih:

2.Sınıf **SAYILAR VE NİCELİKLER (1)** **Matematik**

1-20 Sayılar

Belirtilen sayı kadar nesneyi boyayıp sayıların okunuşlarını yazın.

17

e.

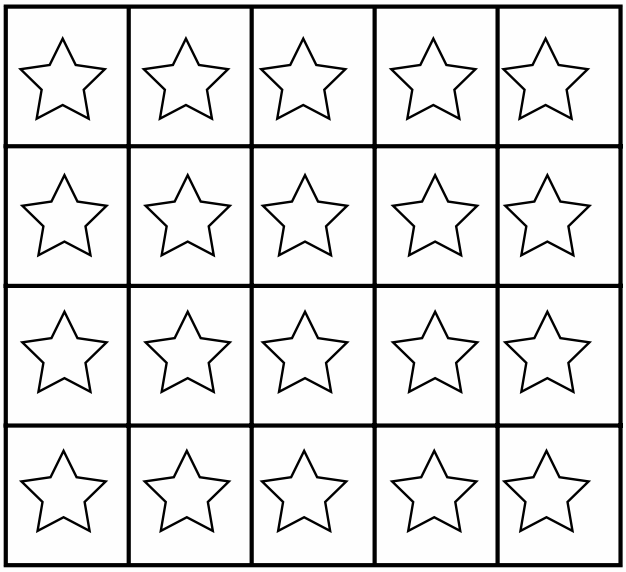

Okunuşu:

13

f.

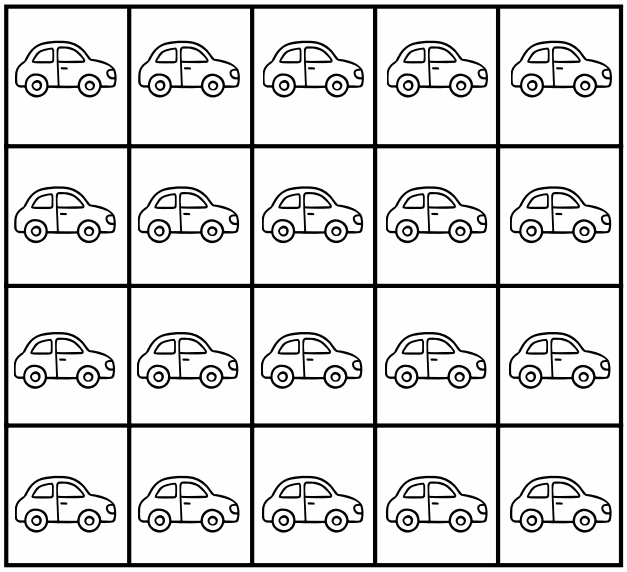

Okunuşu:

15

g.

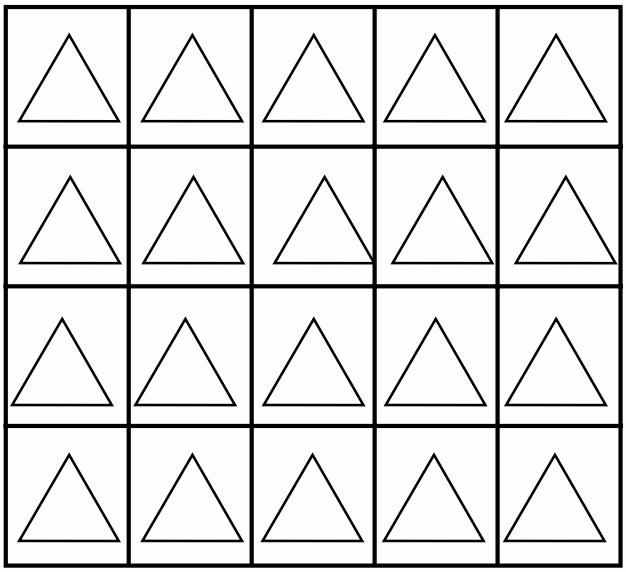

Okunuşu:

9

h.

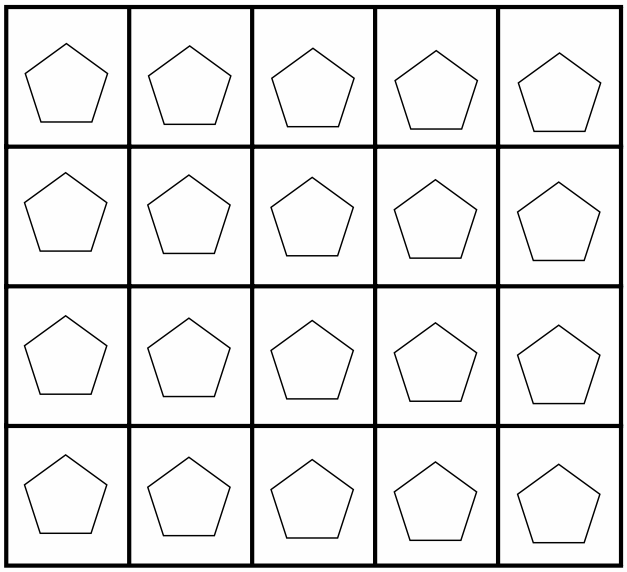

Okunuşu:

Adı Soyadı : _____

2.Sınıf **SAYILAR VE NİCELİKLER (1)** **Matematik**

1-20 Sayılar

0'dan 20'ye kadar olan sayıları yazın.

16 noktanın olduğu kareyi boyayın.

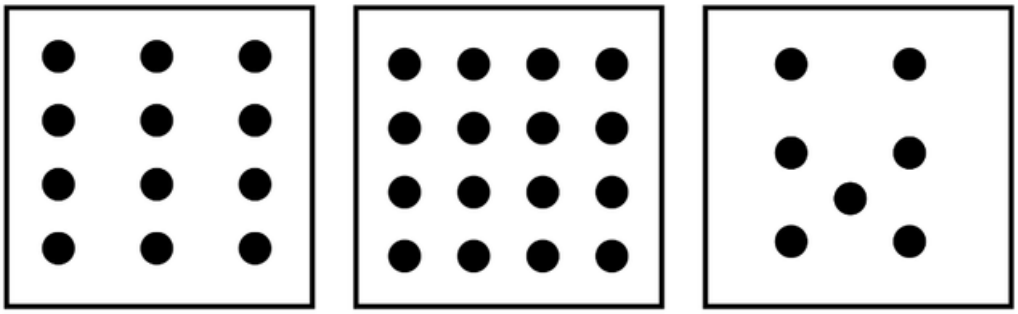

8 noktanın olduğu kareyi boyayın.

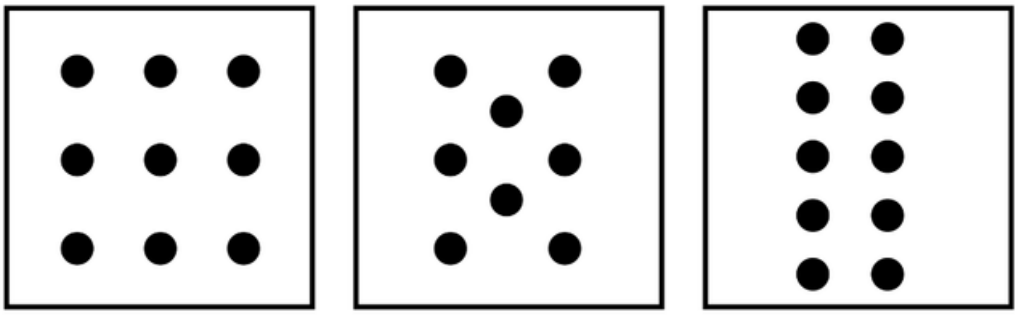

Adı Soyadı : _____

20'ye kadar say

Eksik sayıları yazın.

1	2			
		8		
	12			15
			19	